ESCOLA _____ DATA: ____/____/____

PROF: _____ TURMA: _____

NOME: _____

# ENCONTRE AS COORDENADAS

- Encontre as coordenadas dos objetos na tabela, e escreva-as nos campos abaixo

Colunas

Linhas

| | A | B | C | D | E | F | G | H | I |
|---|---|---|---|---|---|---|---|---|---|
| 1 | | | | | | | | | |
| 2 | | | | | | | | | |
| 3 | | | | | | | | | |
| 4 | | | | | | | | | |
| 5 | | | | | | | | | |
| 6 | | | | | | | | | |
| 7 | | | | | | | | | |
| 8 | | | | | | | | | |
| 9 | | | | | | | | | |

( A , 1 ) ( ....., ..... ) ( ....., ..... ) ( ....., ..... ) ( ....., ..... ) ( ....., ..... )

Coluna Linha

( ....., ..... ) ( ....., ..... ) ( ....., ..... ) ( ....., ..... ) ( ....., ..... ) ( ....., ..... )

ESCOLA _____ DATA: ____/____/____

PROF: _____ TURMA: _____

NOME: _____

# Encontre as coordenadas

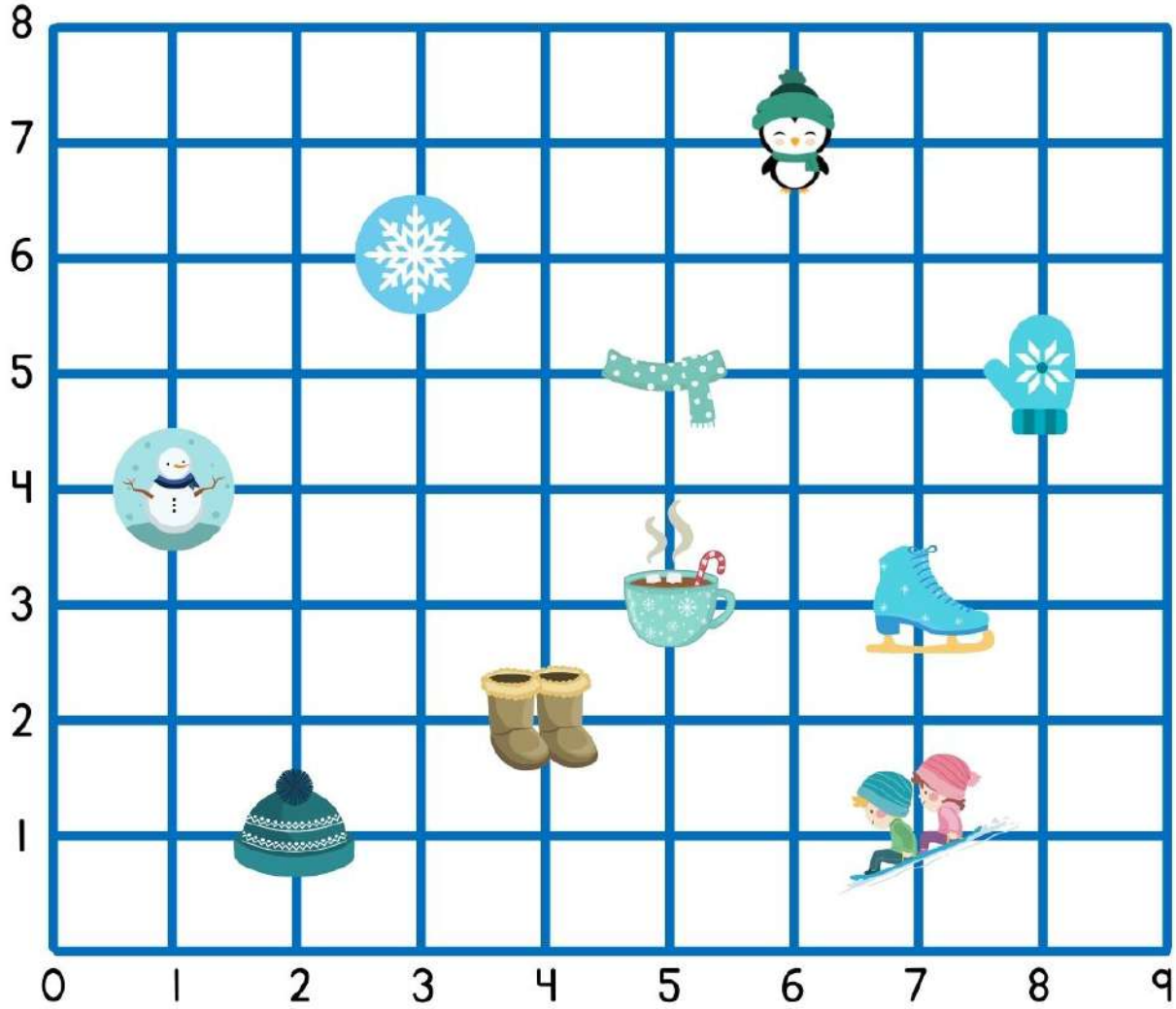

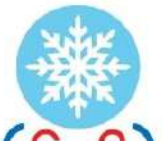

Localize cada ícone de inverno e escreva as coordenadas abaixo.

(6, 3)

Coluna, Linha

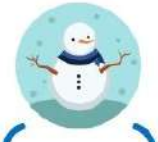

(_, _)

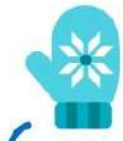

(_, _)

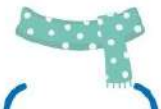

(_, _)

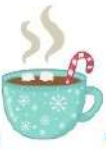

(_, _)

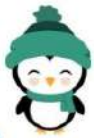

(_, _)

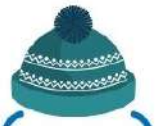

(_, _)

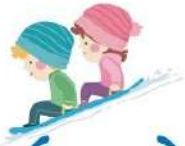

(_, _)

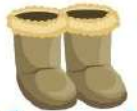

(_, _)

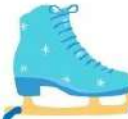

(_, _)

ESCOLA _____ DATA: ____/____/____

PROF: _____ TURMA: _____

NOME: _____

# Encontre as coordenadas

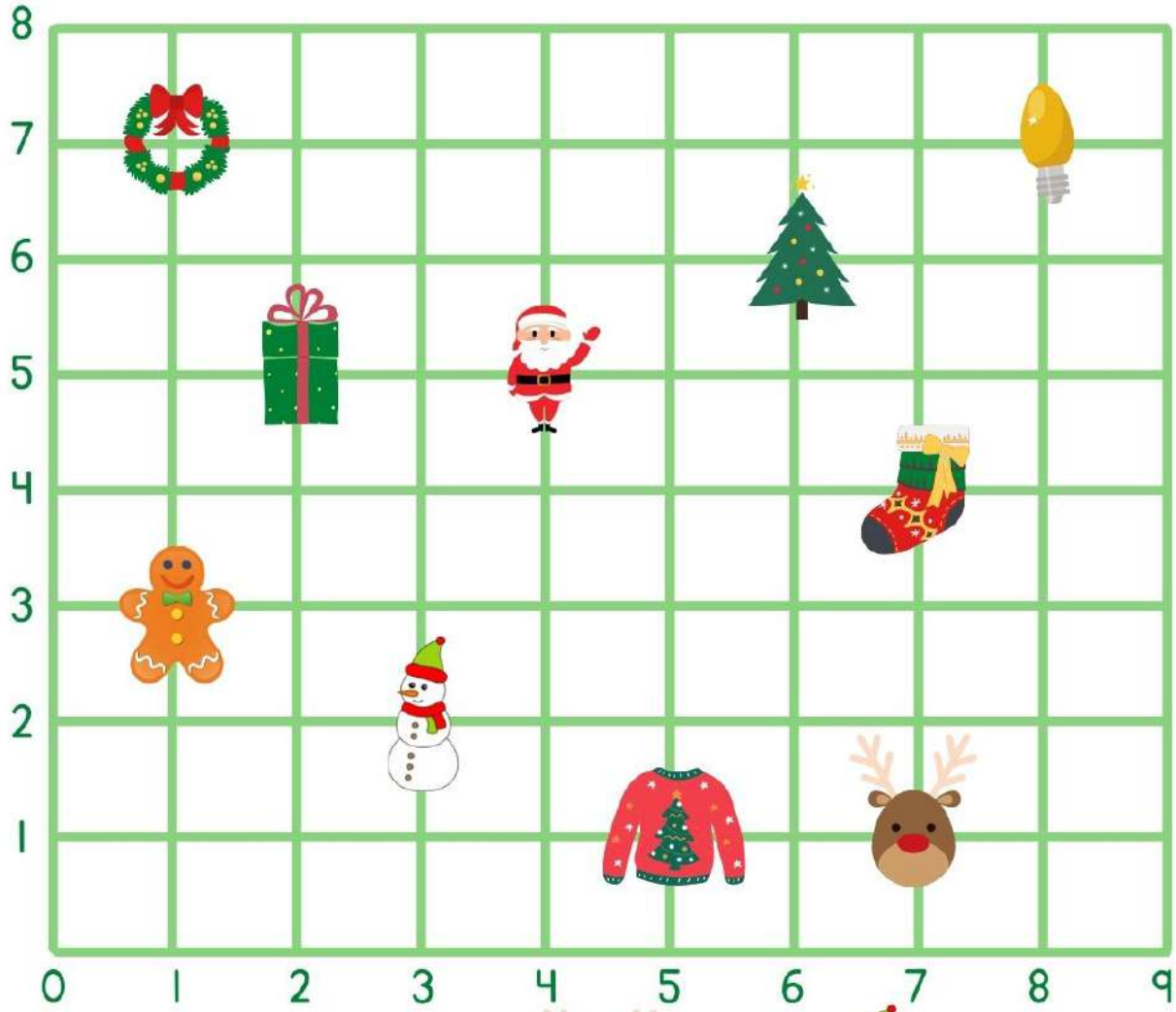

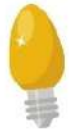

Localize cada ícone de natal e escreva as coordenadas abaixo:

(7,1)

Linha, Coluna

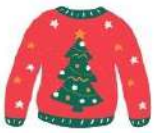

(_,_)

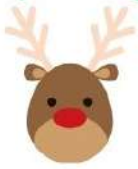

(_,_)

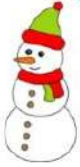

(_,_)

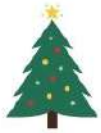

(_,_)

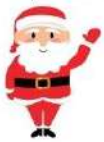

(_,_)

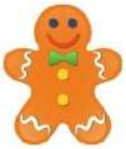

(_,_)

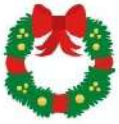

(_,_)

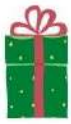

(_,_)

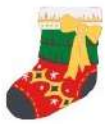

(_,_)

ESCOLA _____ DATA: ____/____/____

PROF: _____ TURMA: _____

NOME: _____

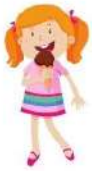

# Sorvetes Coloridos

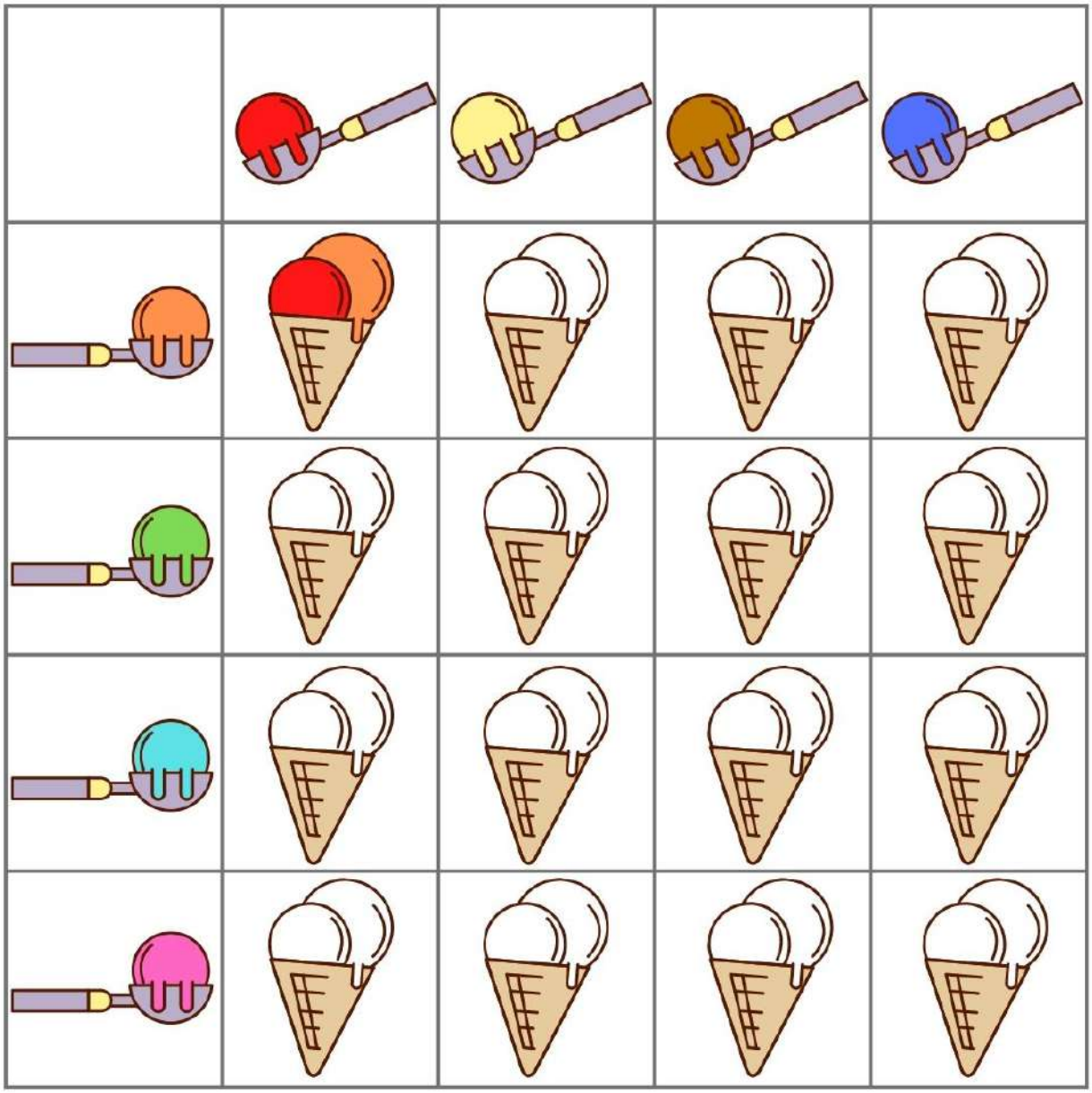

- Pinte de acordo com o modelo:

ESCOLA _____ DATA: ____/____/____

PROF: _____ TURMA: _____

NOME: _____

# Encontre as coordenadas

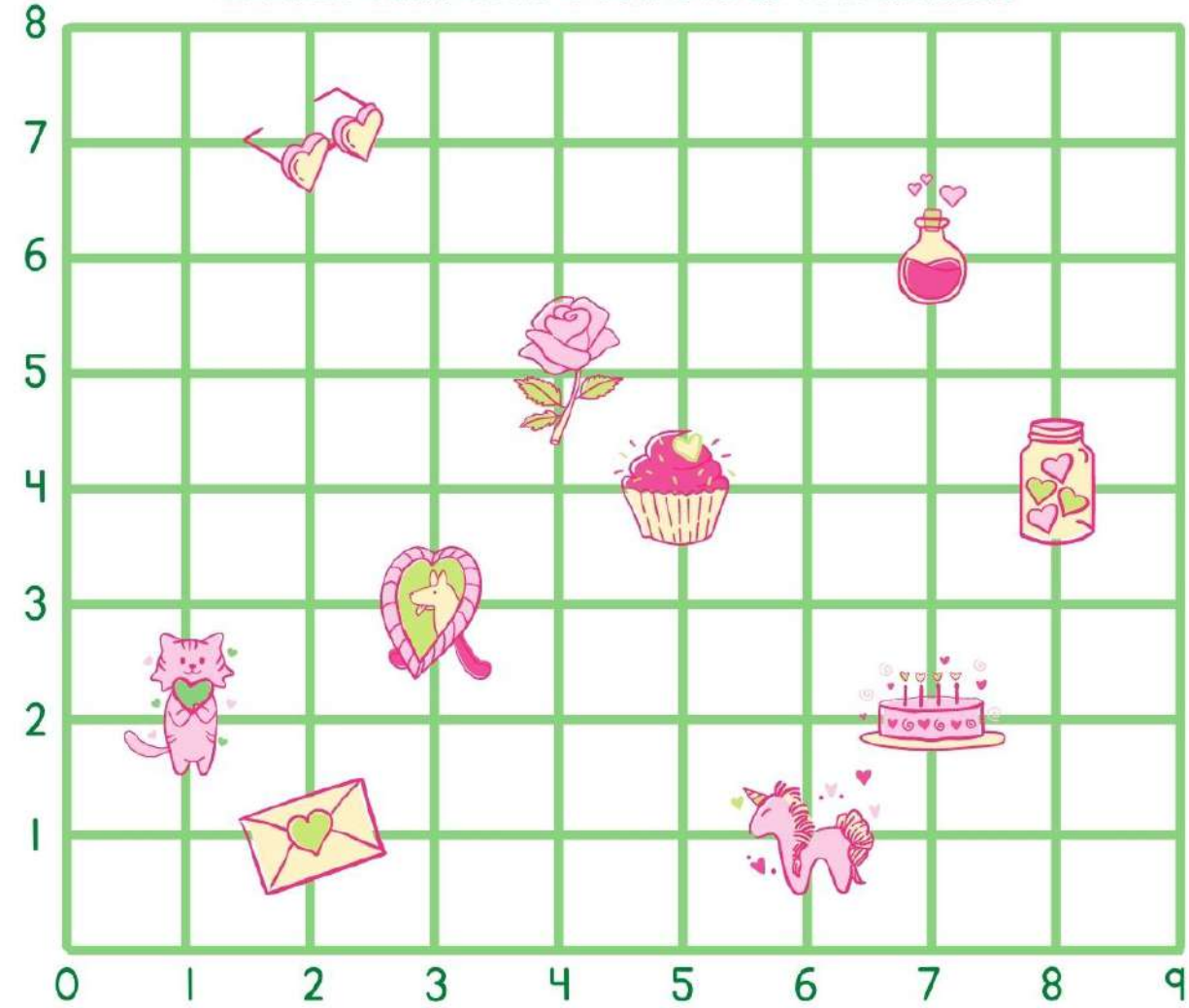

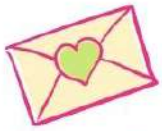

Localize cada ícone e escreva as coordenadas

(1,2)

Linha, Coluna

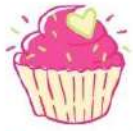

(_,_)

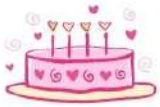

(_,_)

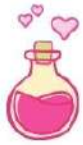

(_,_)

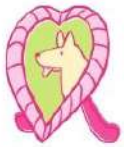

(_,_)

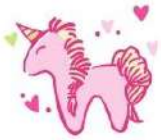

(_,_)

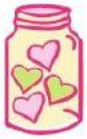

(_,_)

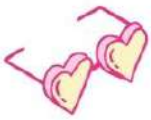

(_,_)

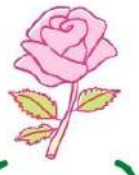

(_,_)

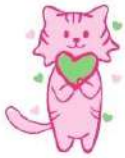

(_,_)

ESCOLA _____ DATA: ____/____/____

PROF: _____ TURMA: _____

NOME: _____

# Encontre as coordenadas

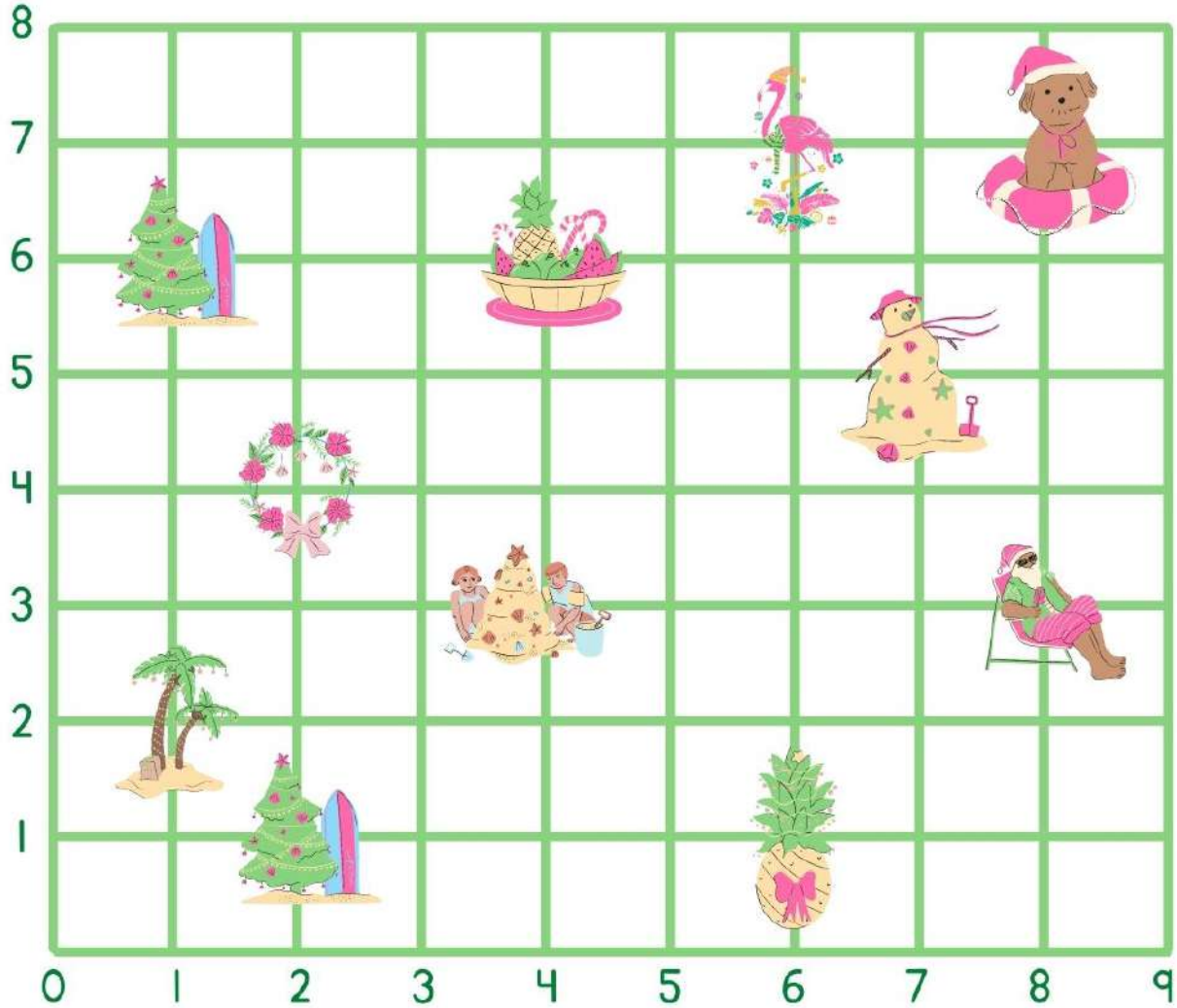

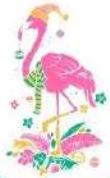

Localize cada ícone de natal e escreva as coordenadas abaixo:

(7 , 6)
Linha, Coluna

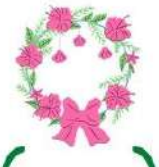

( _ , _ )

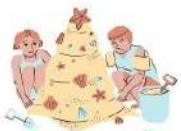

( _ , _ )

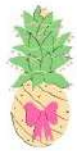

( _ , _ )

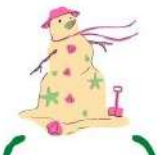

( _ , _ )

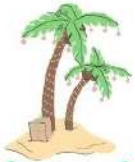

( _ , _ )

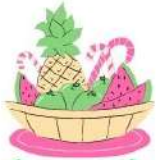

( _ , _ )

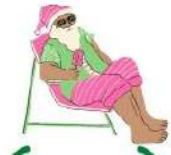

( _ , _ )

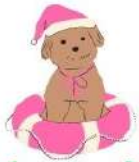

( _ , _ )

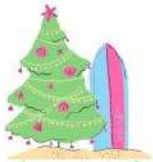

( _ , _ )

ESCOLA _____ DATA:_____/_____/_____

PROF:_____ TURMA:_____

NOME:_____

acessaber

# Encontre as coordenadas

Localize cada ícone de natal e escreva as coordenadas abaixo:

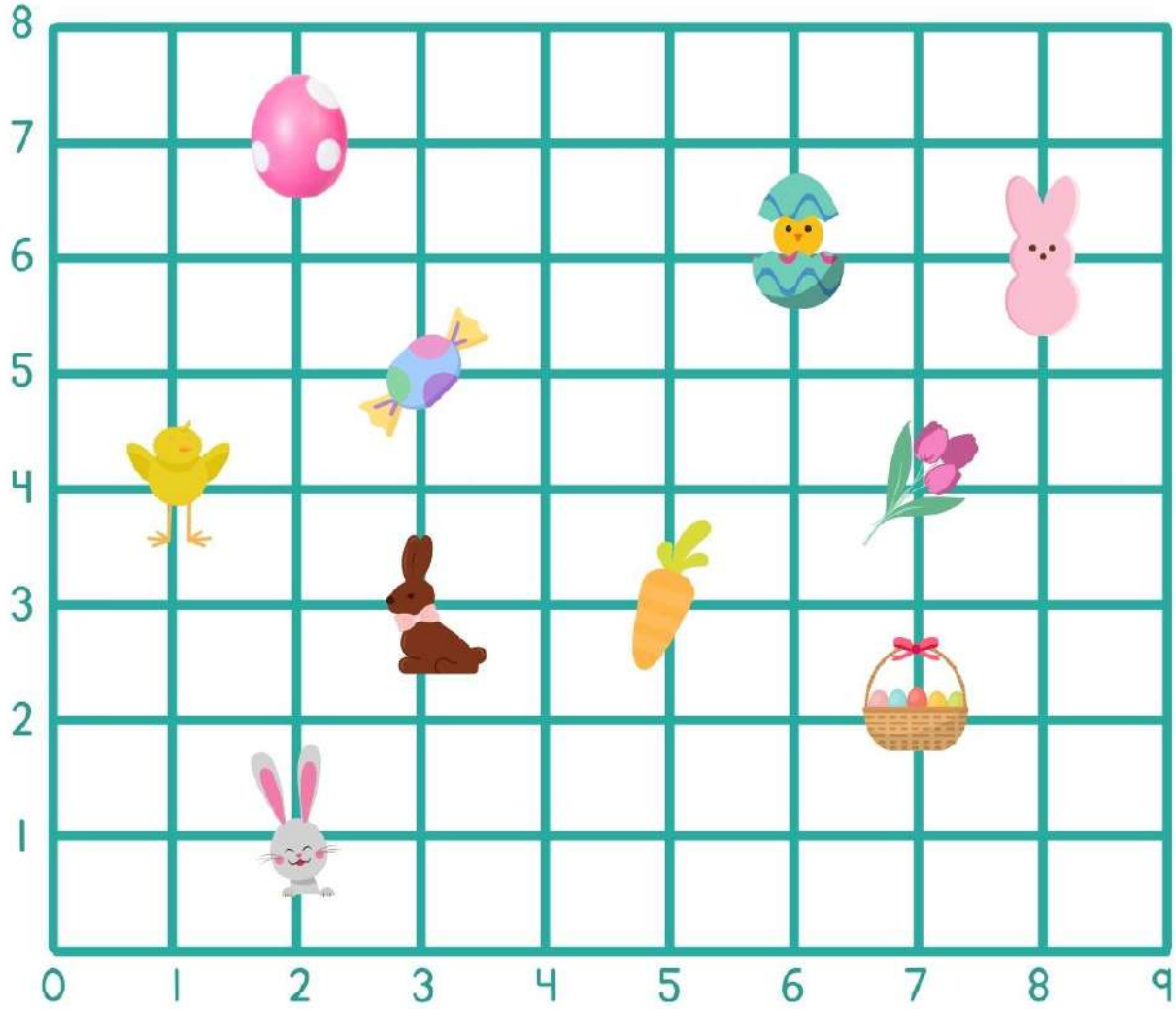


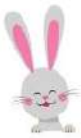

(1,2)

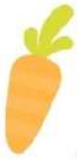

(_,_)

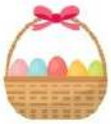

(_,_)

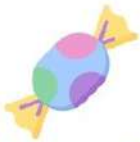

(_,_)

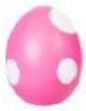

(_,_)

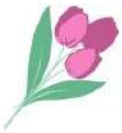

(_,_)

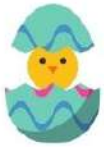

(_,_)

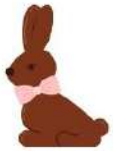

(_,_)

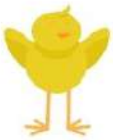

(_,_)

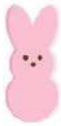

(_,_)